Ecrire le chiffre 5

1. Complète la ligne :

5 • 5 • 5 • 5 • 5 • 5

5 • 5 • 5 • 5 • 5 • 5 • 5 • 5 • 5 • 5 • 5

5 • 5 • 5 • 5 • 5 • 5 • 5 • 5 • 5 • 5 • 5 • 5 • 5 • 5 • 5 • 5 • 5 • 5 • 5 • 5 • 5 • 5 • 5

2.

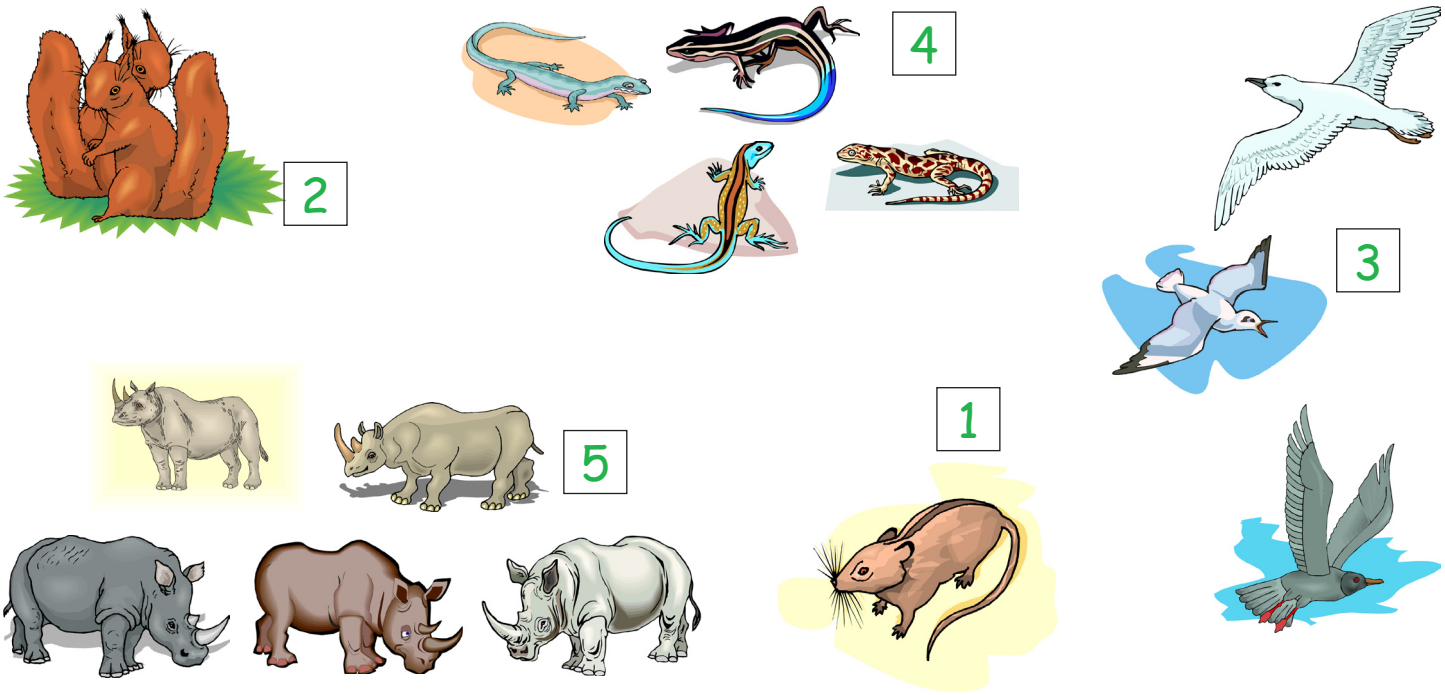

Combien d'éléments vois-tu dans chaque groupe ?

3.

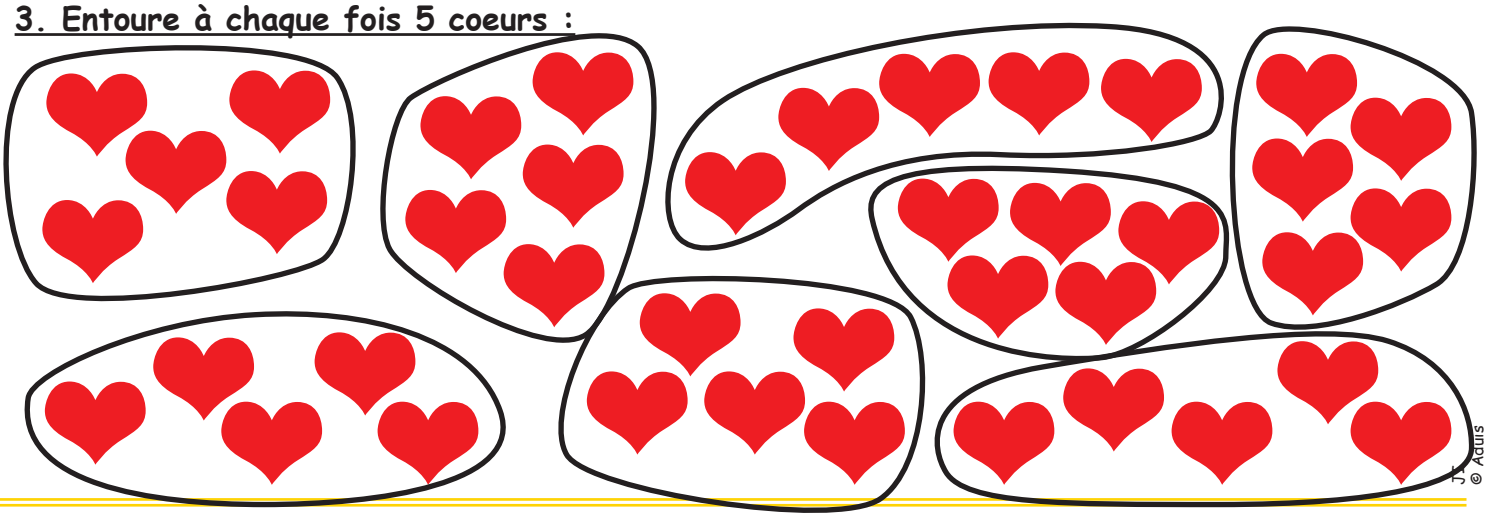

Entoure à chaque fois 5 coeurs :

J. Aduis © Aduis