Serpent de calculs 0-50

Suis ton tir et résouds les opérations.
Si le résultat de l'arrivée est exact, tu marques 1 point.

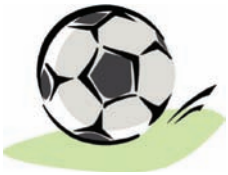

32 +14 ☐ -28 ☐ -5 ☐

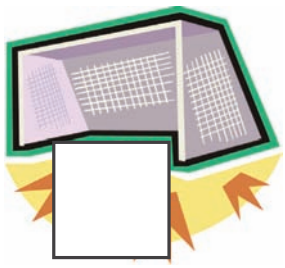

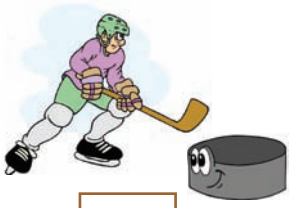

7 +42 ☐ -38 ☐ -7 ☐ +24 ☐

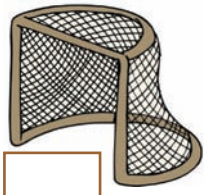

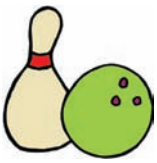

12 -9 ☐ +38 ☐ -18 ☐

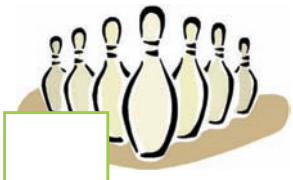

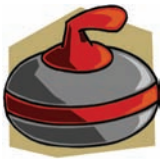

25 +23 ☐ -26 ☐ +28 ☐

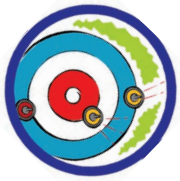

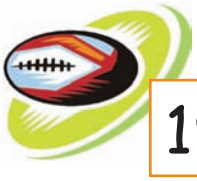

19 +18 ☐ +12 ☐ -15 ☐

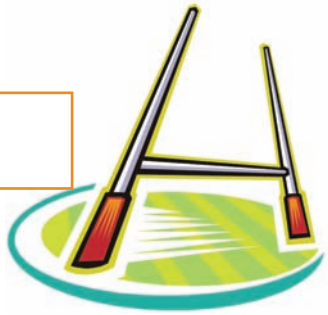

Combien de points as-tu obtenu ? ☐

JI © Aduis

Les solutions ainsi + de 1000 feuilles pédagogiques différentes sont à télécharger gratuitement sur notre site : **www.aduis.com**. Jetez-y un coup d'œil !